FEHLERBILD

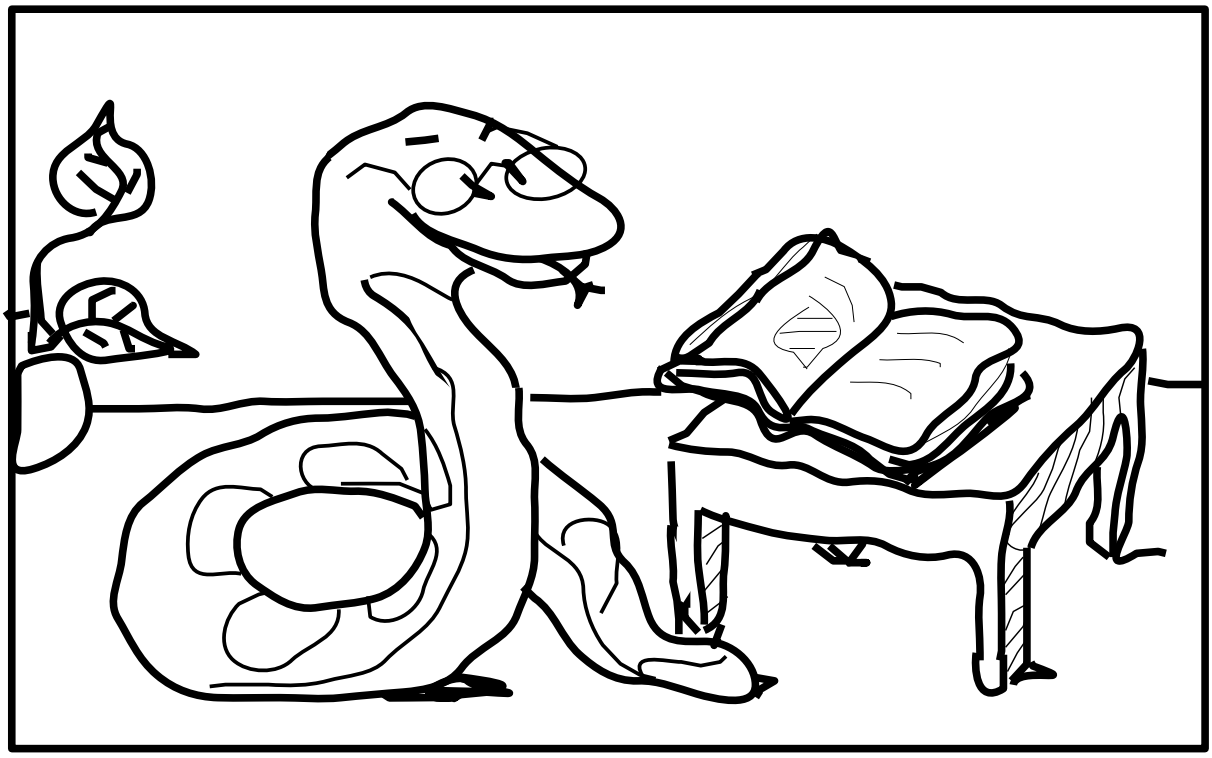

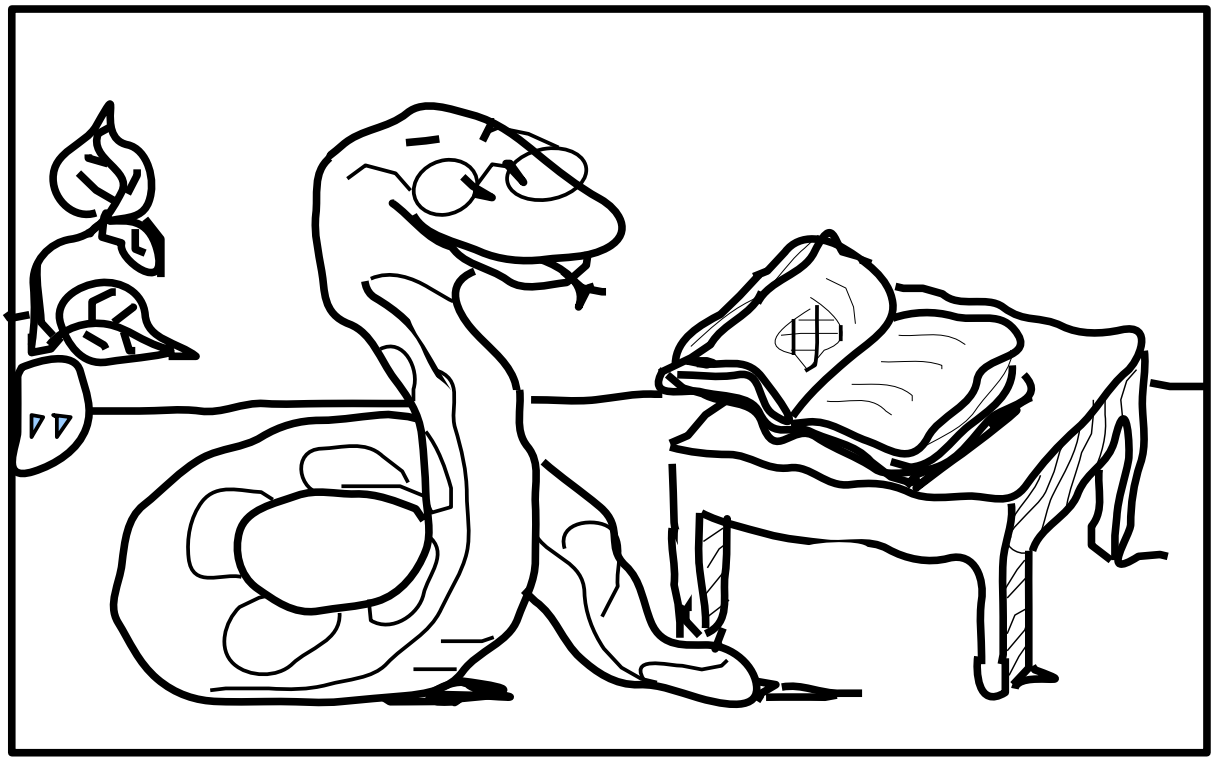

Finde die acht Unterschiede zwischen oberem und unterem Bild!

OD

© Mag. Viktoria Amon

LÖSUNG

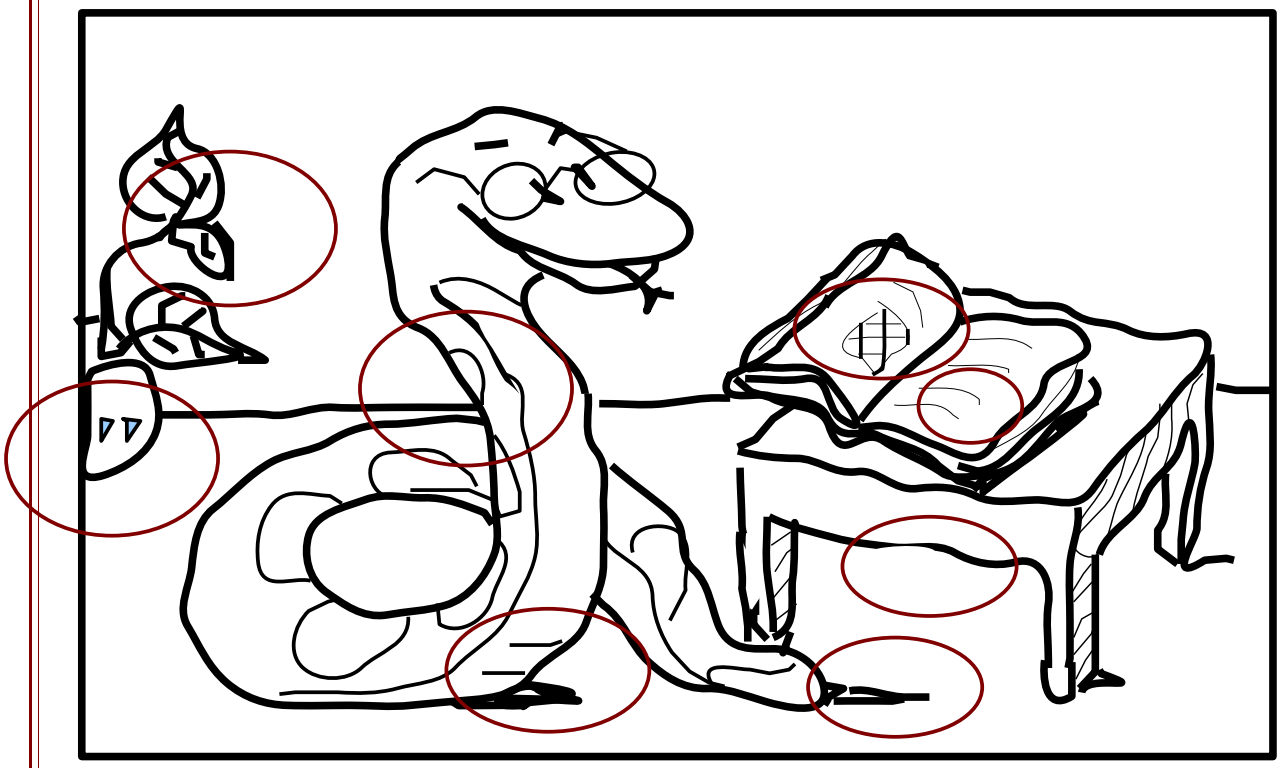

FEHLERBILD

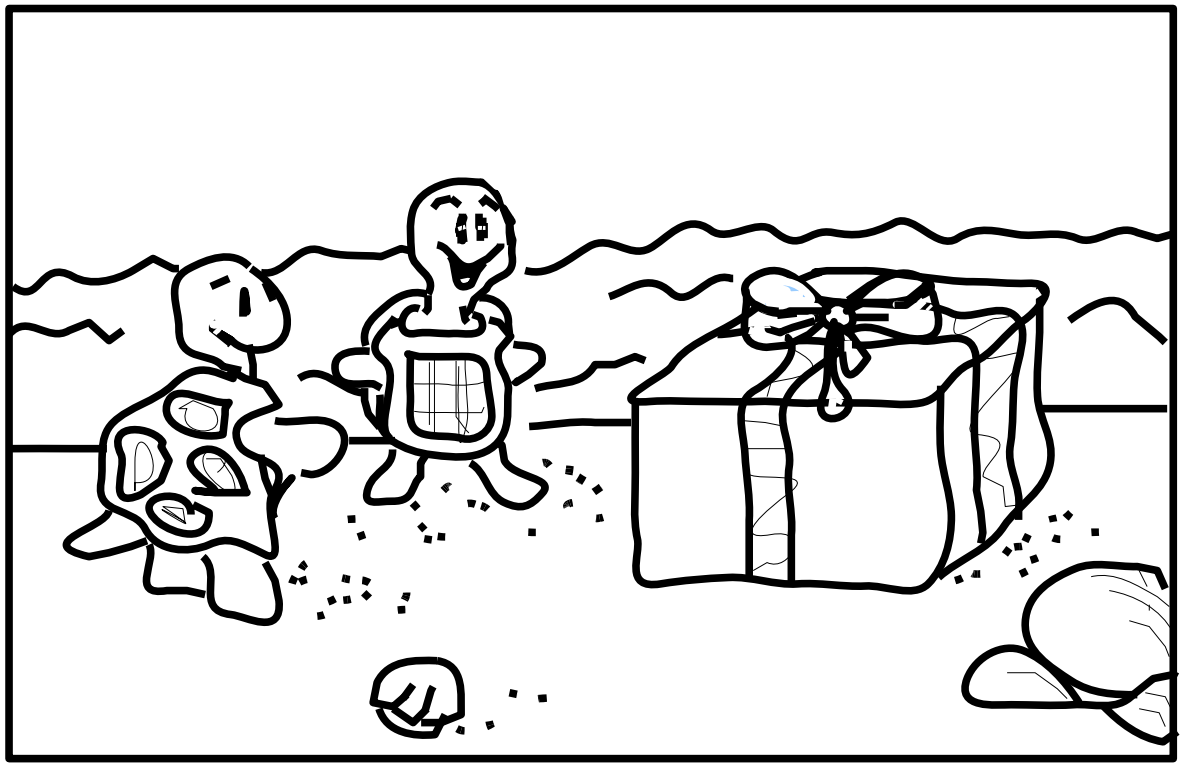

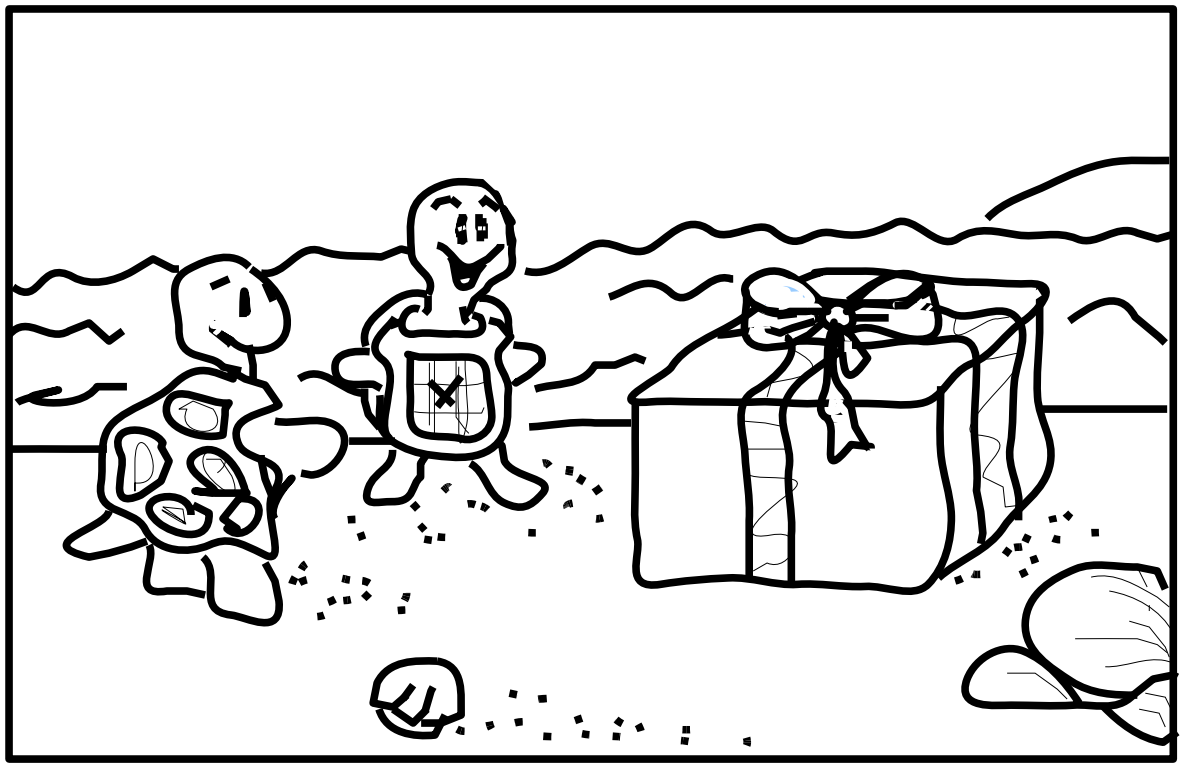

Finde die sieben Unterschiede zwischen oberem und unterem Bild!

OD

© Mag. Viktoria Amon

LÖSUNG

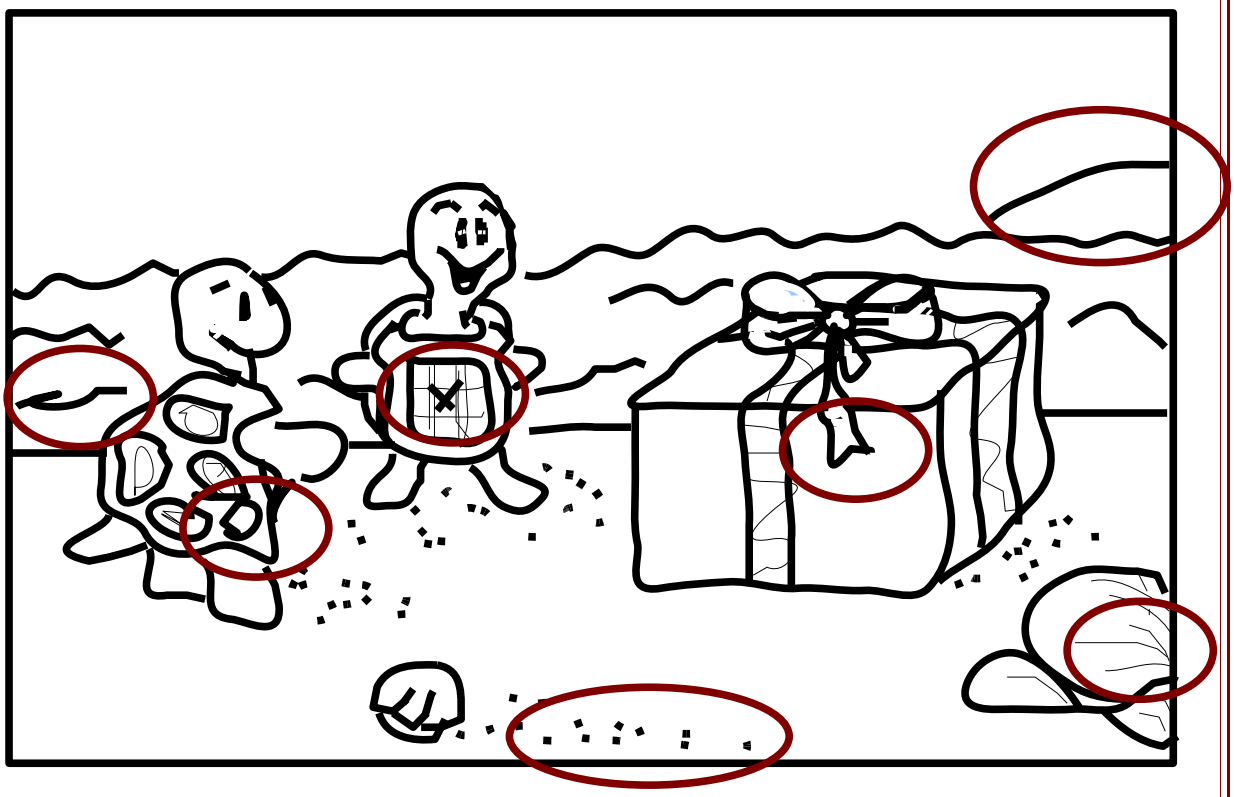

FEHLERBILD

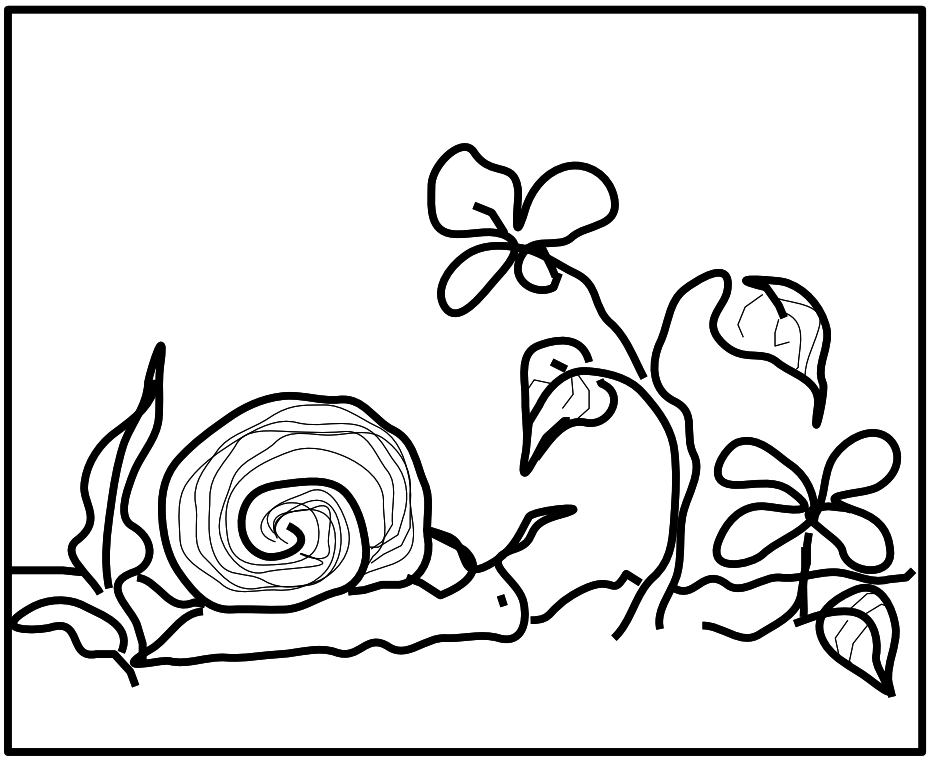

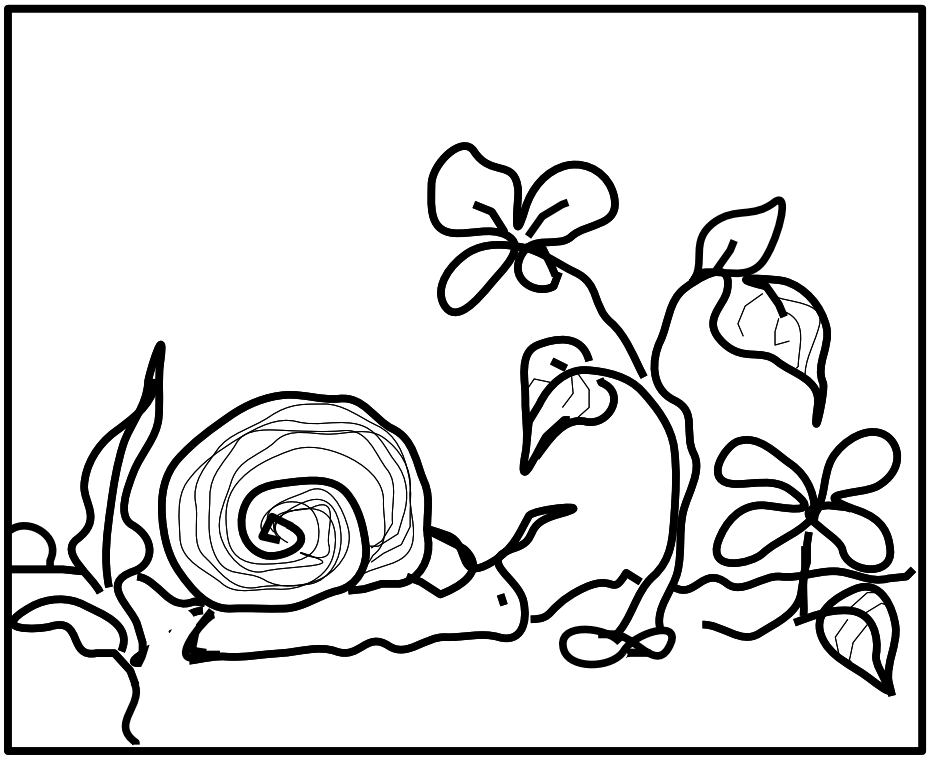

Finde die sieben Unterschiede zwischen oberem und unterem Bild!

OD

© Mag. Viktoria Amon

LÖSUNG

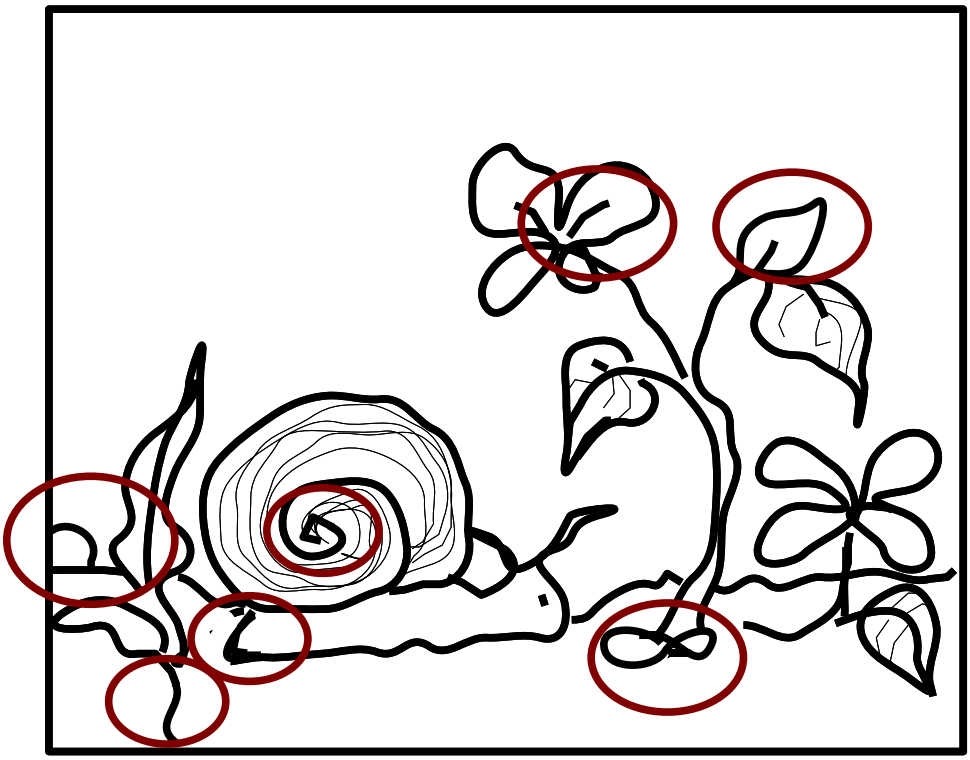