Rechnen bis 10

- Es sollen immer 4 oder 5 sein
- Lege in Gedanken die Murmeln dazu oder streiche übrige weg.
- Schreibe auf, was du gemacht hast

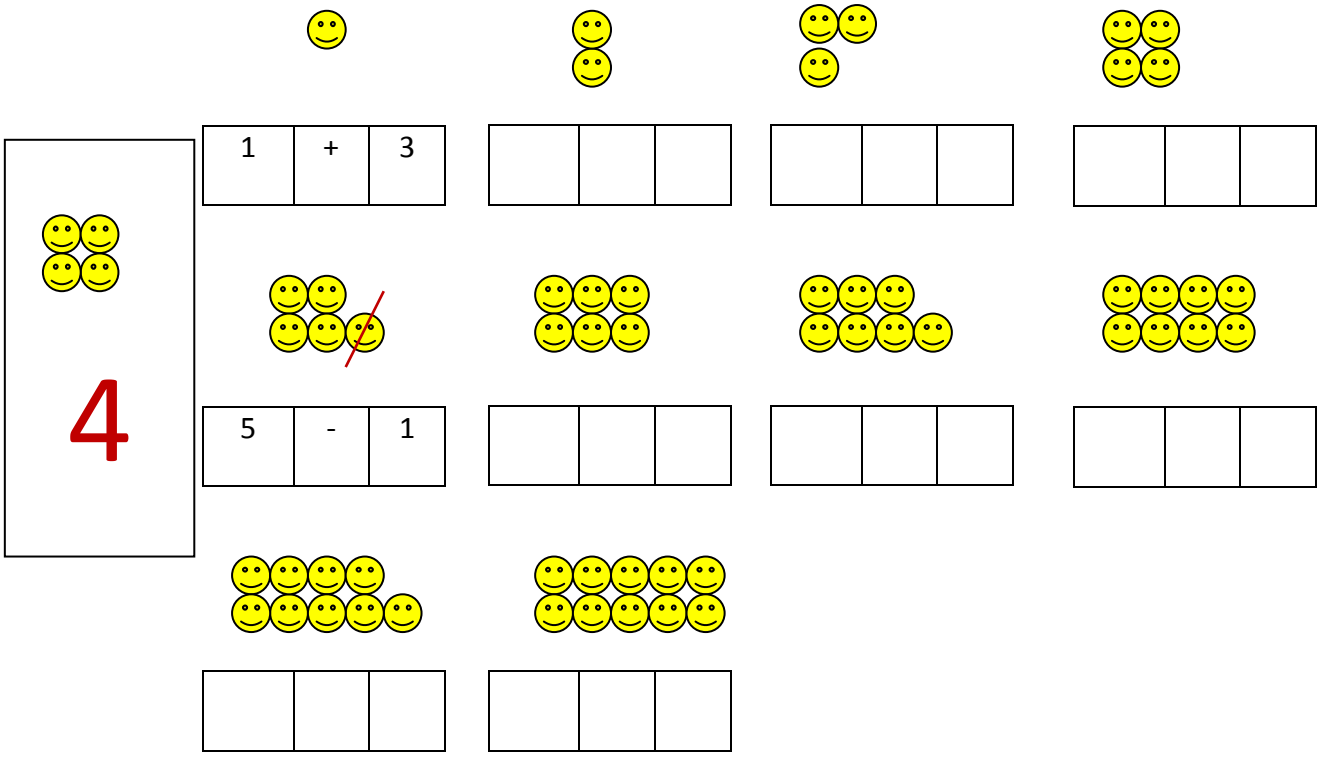

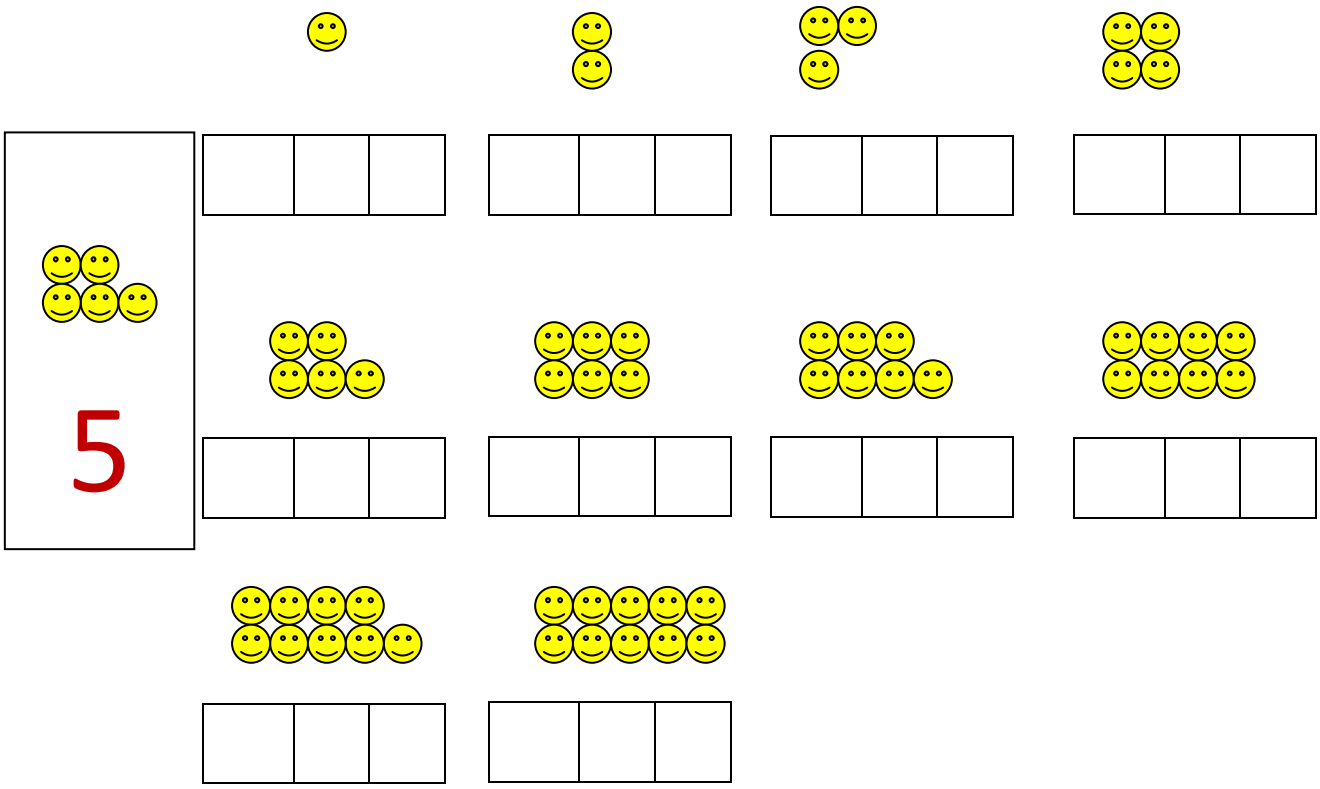

Rechnen bis 10

- Es sollen immer 6 oder 7 sein
- Lege in Gedanken die Murmeln dazu oder streiche übrige weg.
- Schreibe auf, was du gemacht hast

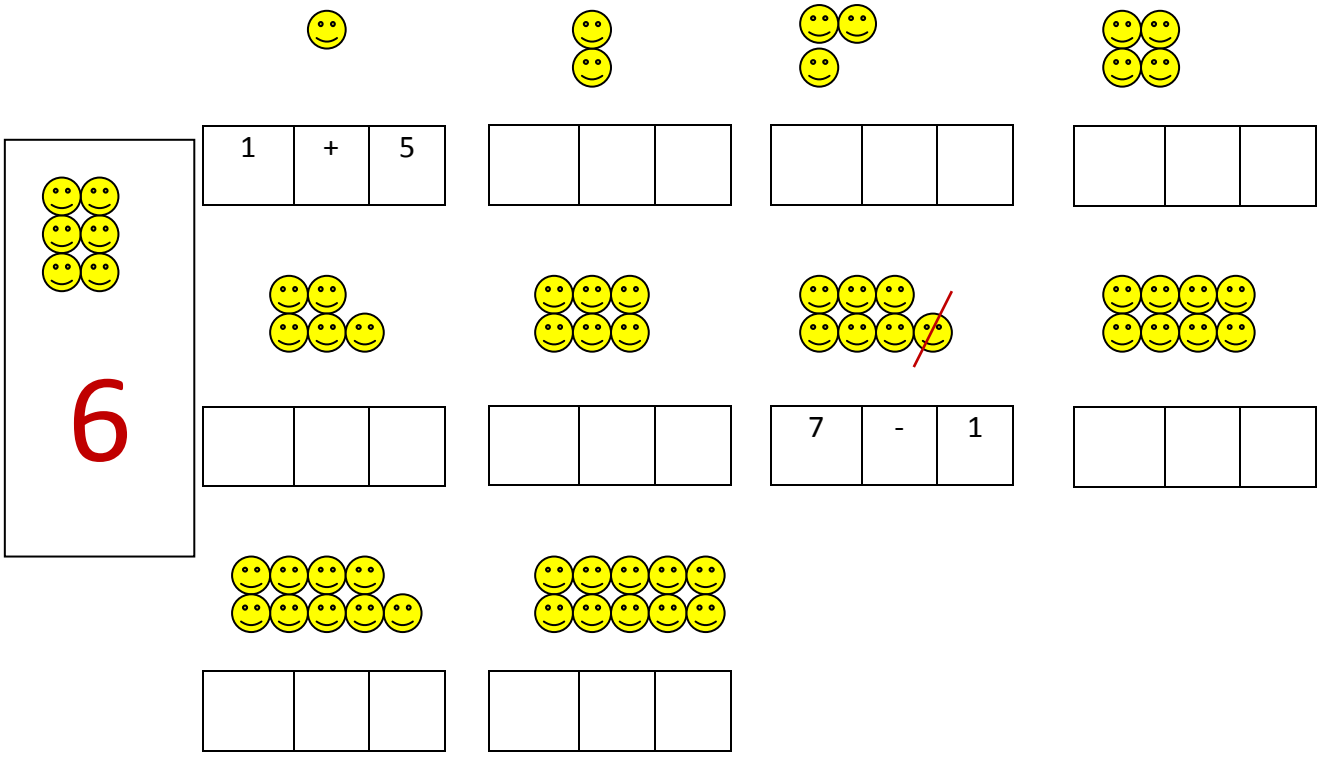

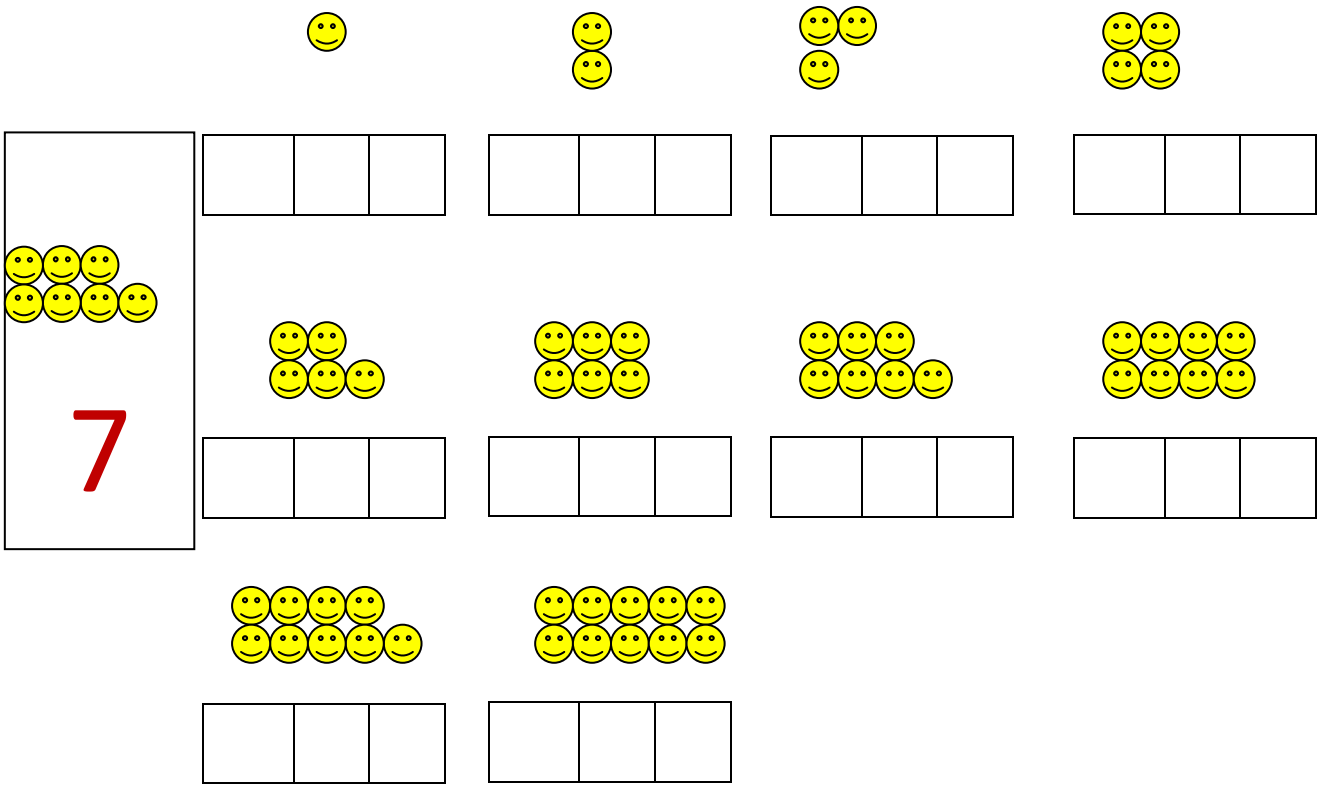